BLOQUE 1	
EJERCICIO 5	

1. En las figuras siguientes se representa un cuerpo en perspectiva isométrica y en perspectiva caballera. Visualice mentalmente los giros que se indican y dibuje las perspectivas isométrica y caballera del cuerpo girado (el eje de la segunda rotación gira solidariamente con el cuerpo en la primera rotación).

ISOMÉTRICA

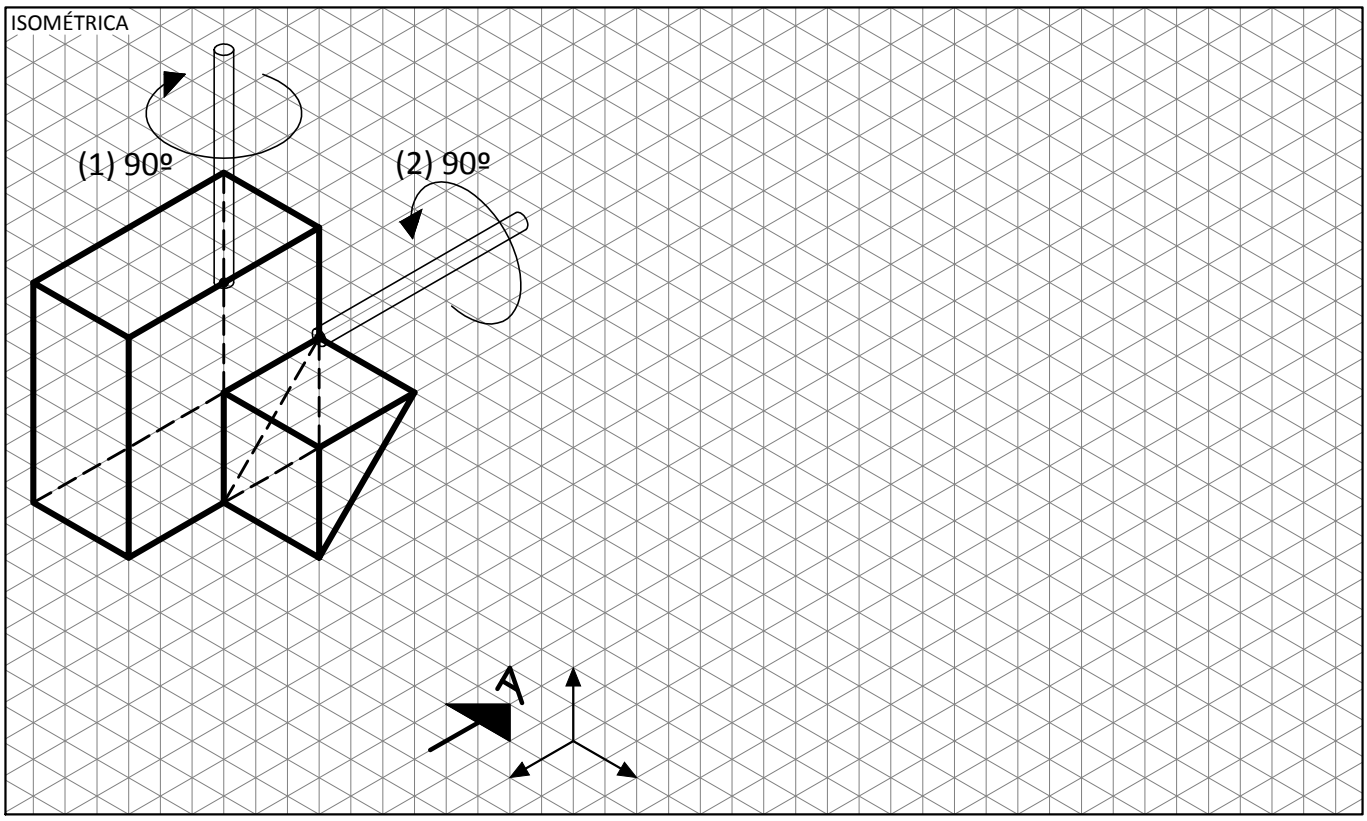

CABALLERA

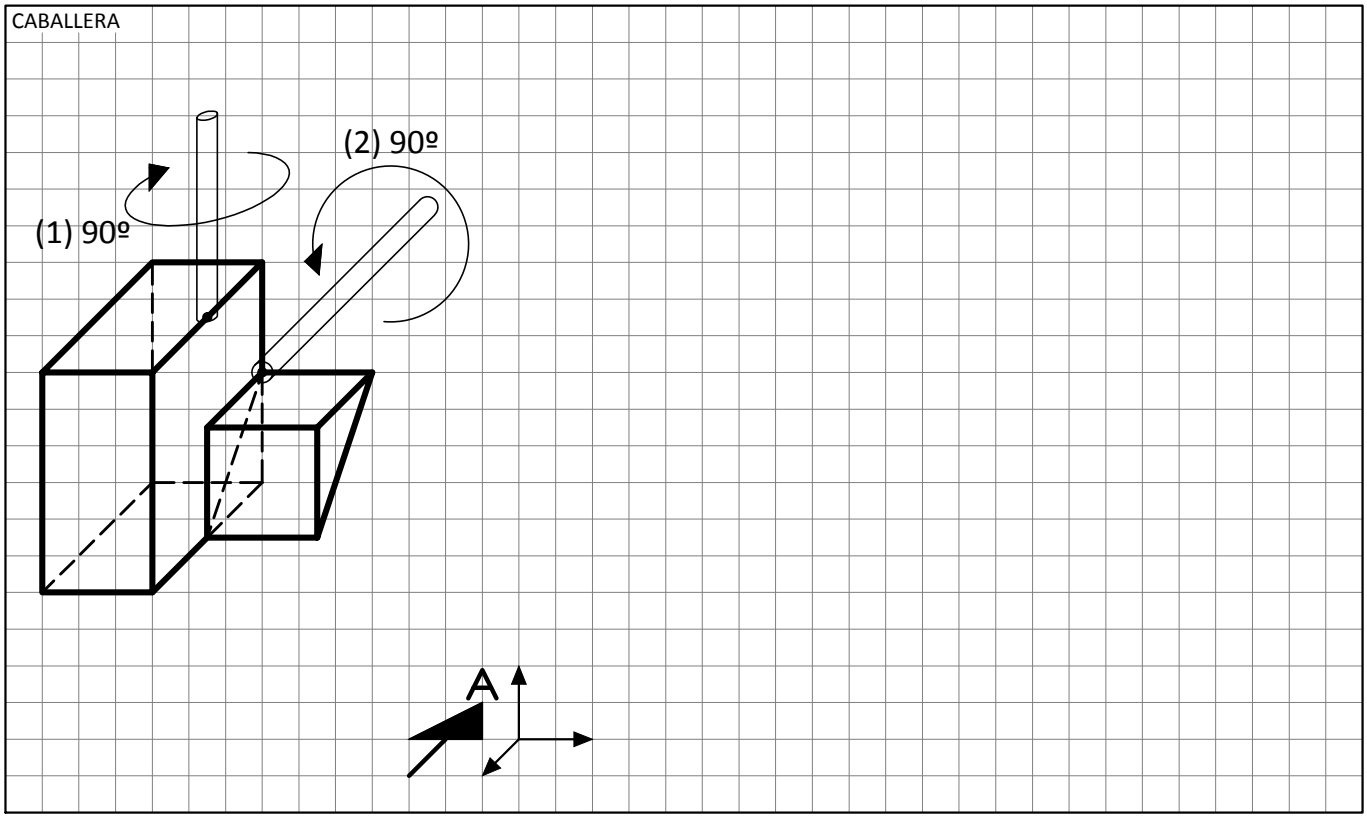

2.

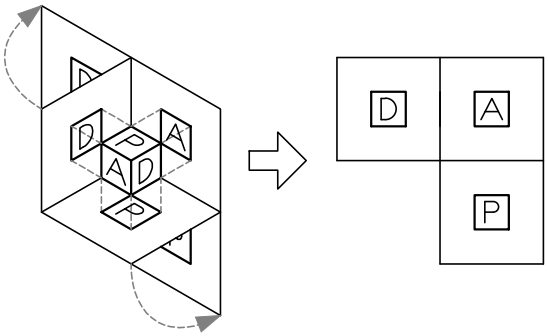

Represente la planta, el alzado y la vista lateral derecha del cuerpo del apartado anterior, una vez efectuado el giro indicado, considerando como alzado el correspondiente a la dirección indicada en la figura del apartado 1.

3. Dibuje el desarrollo del cuerpo del apartado 1.

4. Dibuje las perspectivas isométrica y caballera del cuerpo definido por sus vistas (planta, alzado y vista lateral izquierda), ubicando el alzado según la dirección indicada.

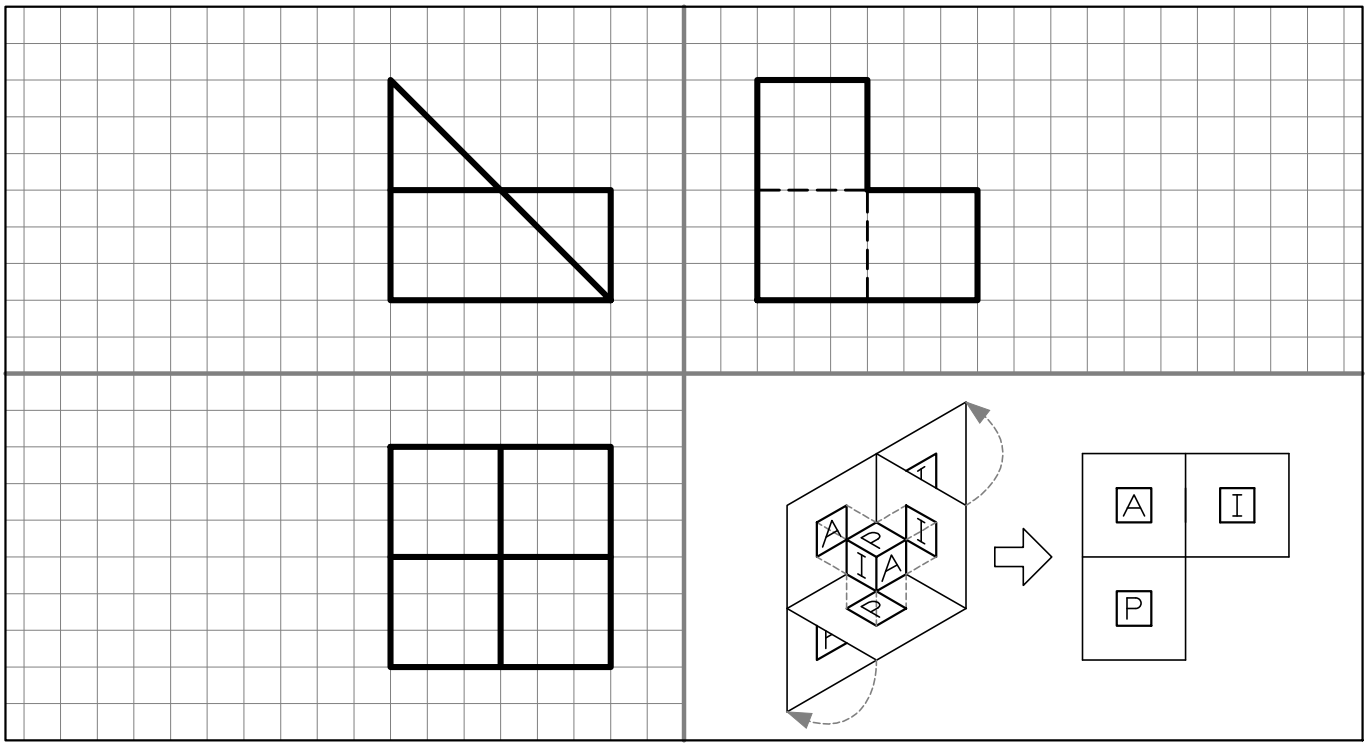

ISOMÉTRICA

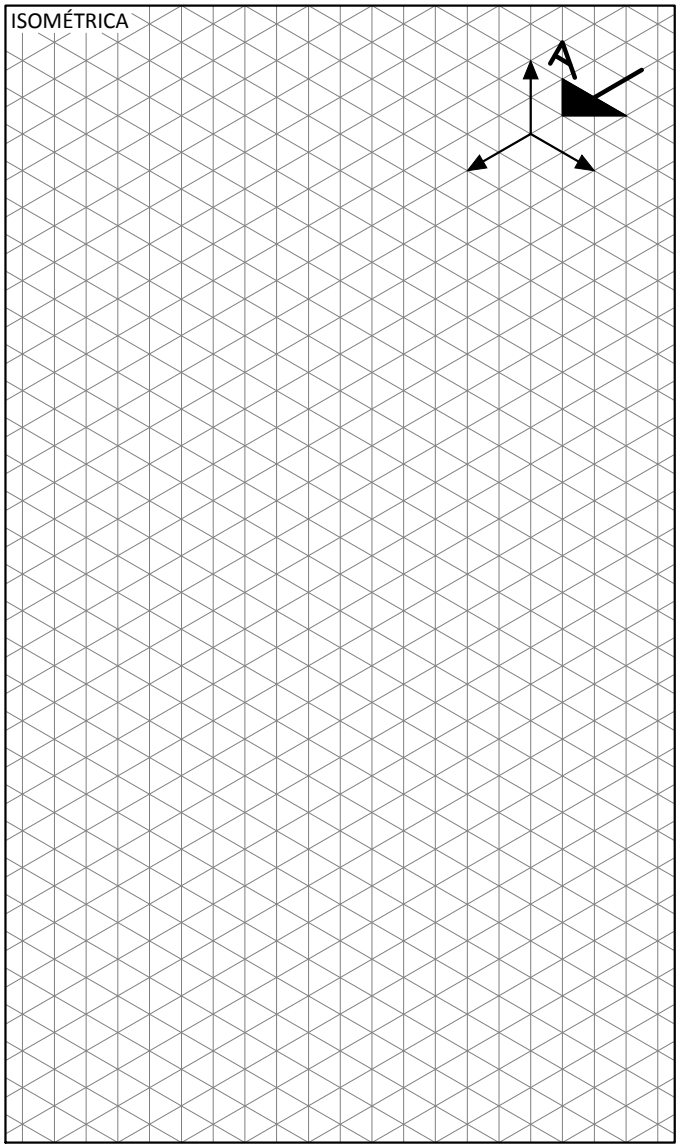

CABALLERA

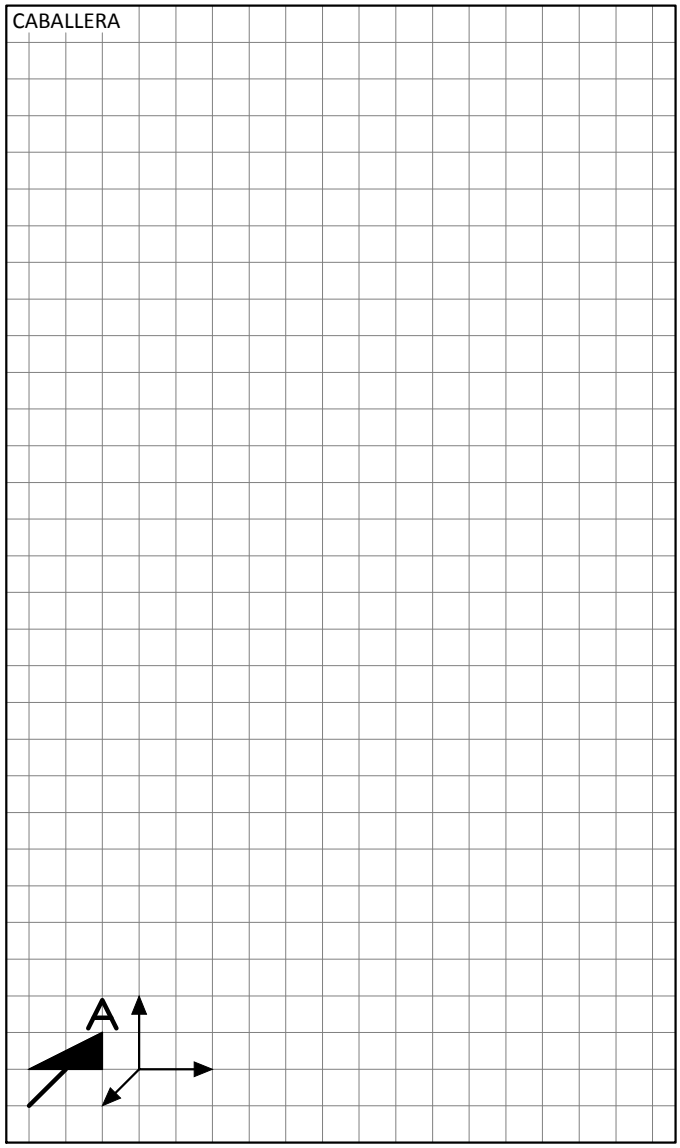

5. Dibuje las perspectivas isométrica y caballera del cuerpo cuyo desarrollo se muestra en la figura, apoyándolo sobre su cara sombreada y ubicando el alzado (al cual corresponde la cara rayada) según la dirección indicada.

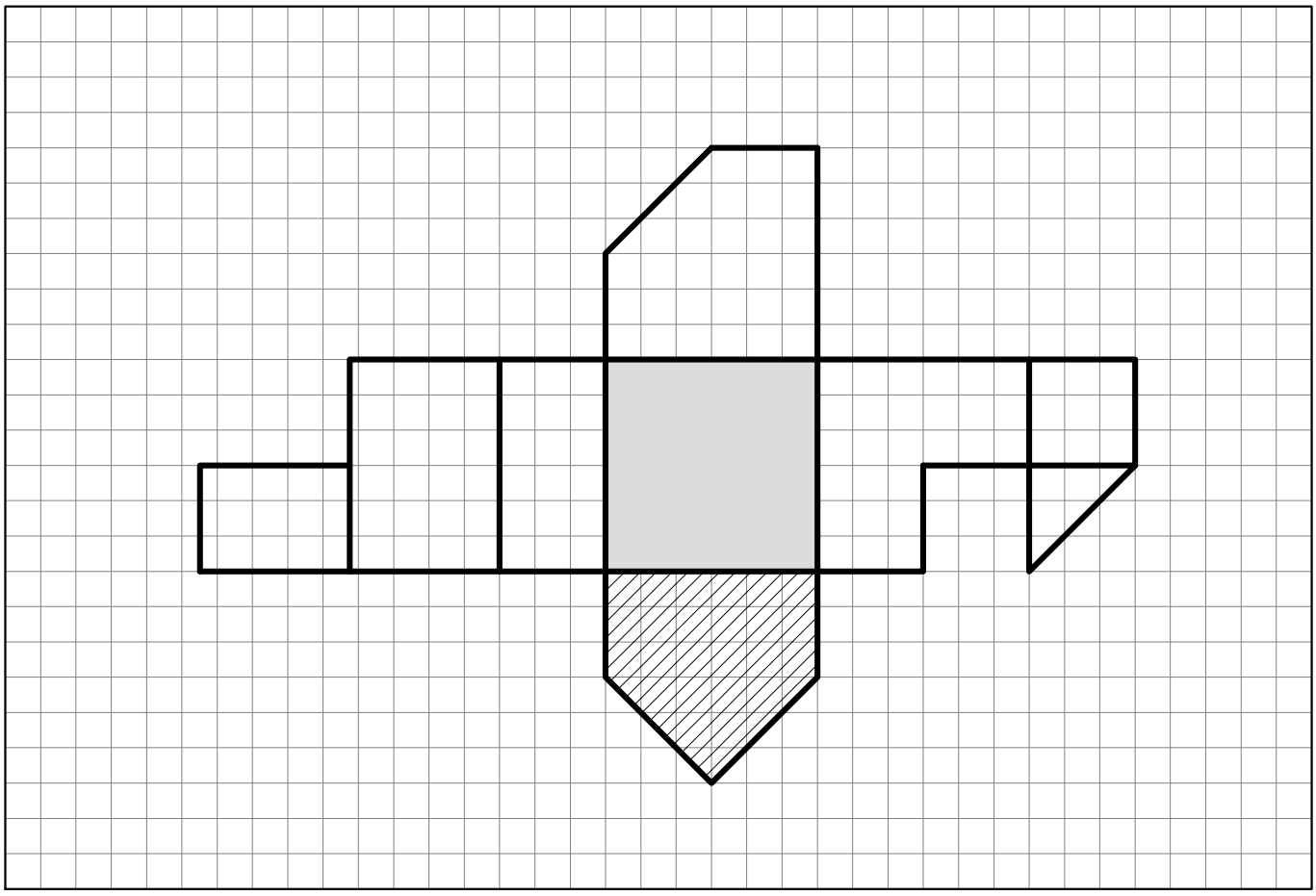

ISOMÉTRICA

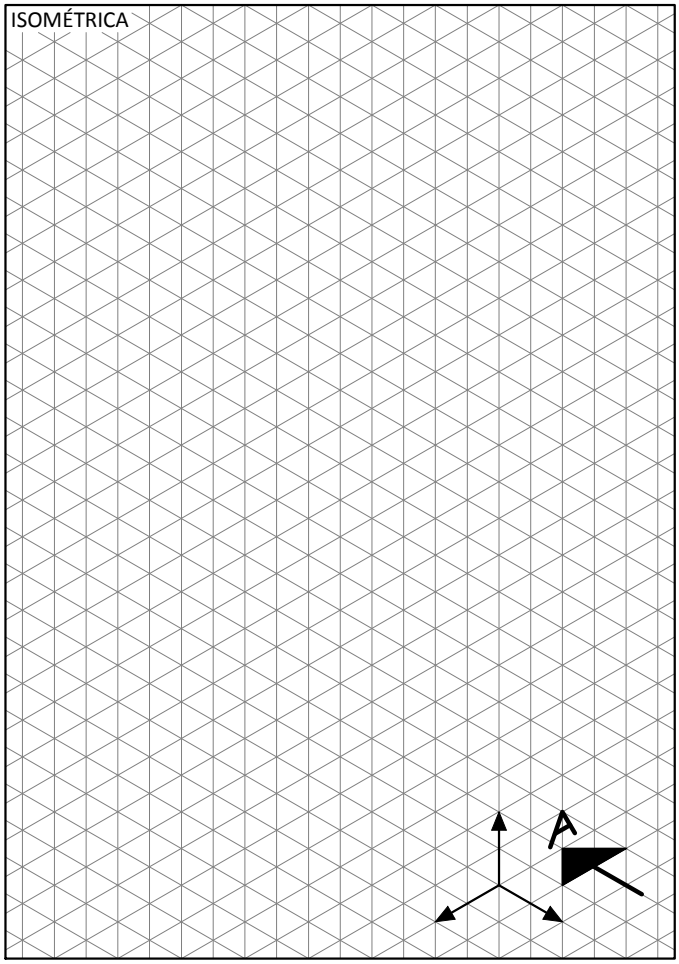

CABALLERA

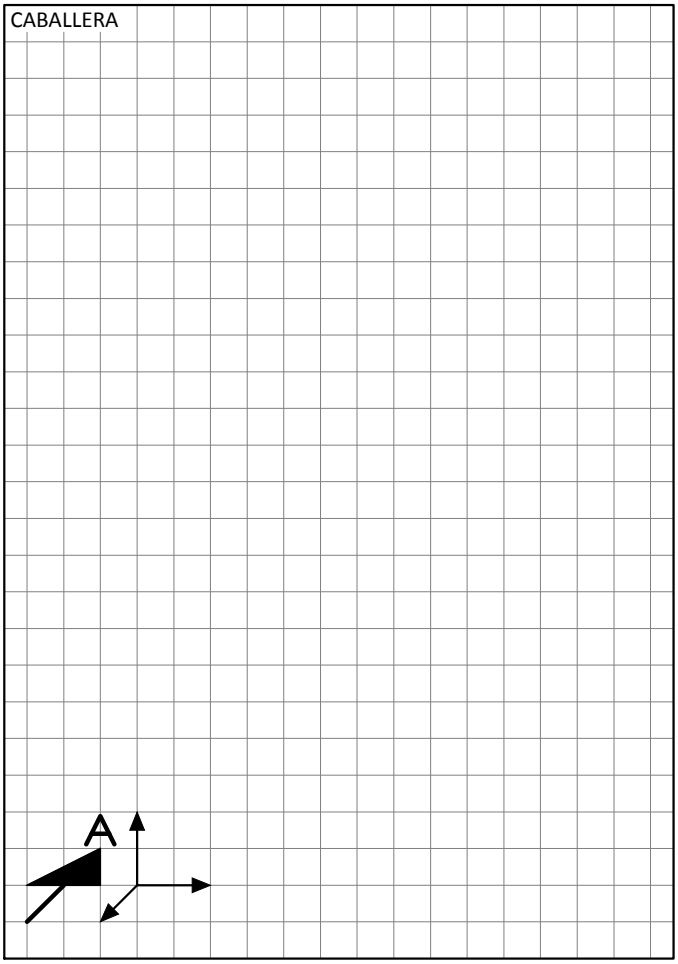